POČÍTAME OBRÁZKY

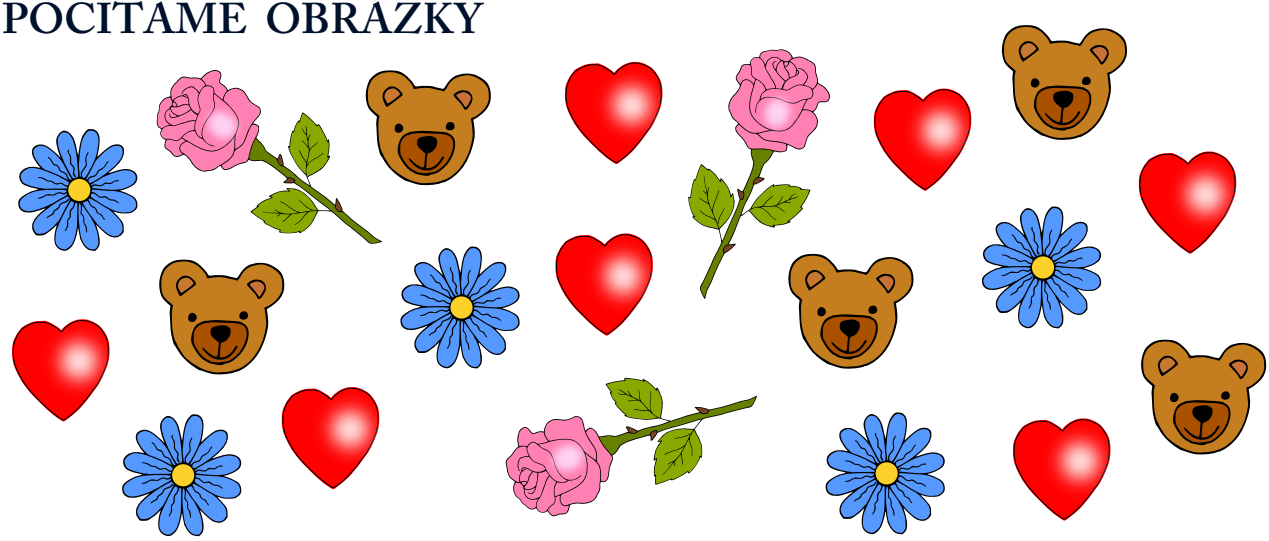

Spočítaj, koľko je na obrázku srdiečok, mackov, ružičiek a kvietočkov. Výsledky zapíš do tabuľky.

GEOMETRICKÉ ÚTVARY

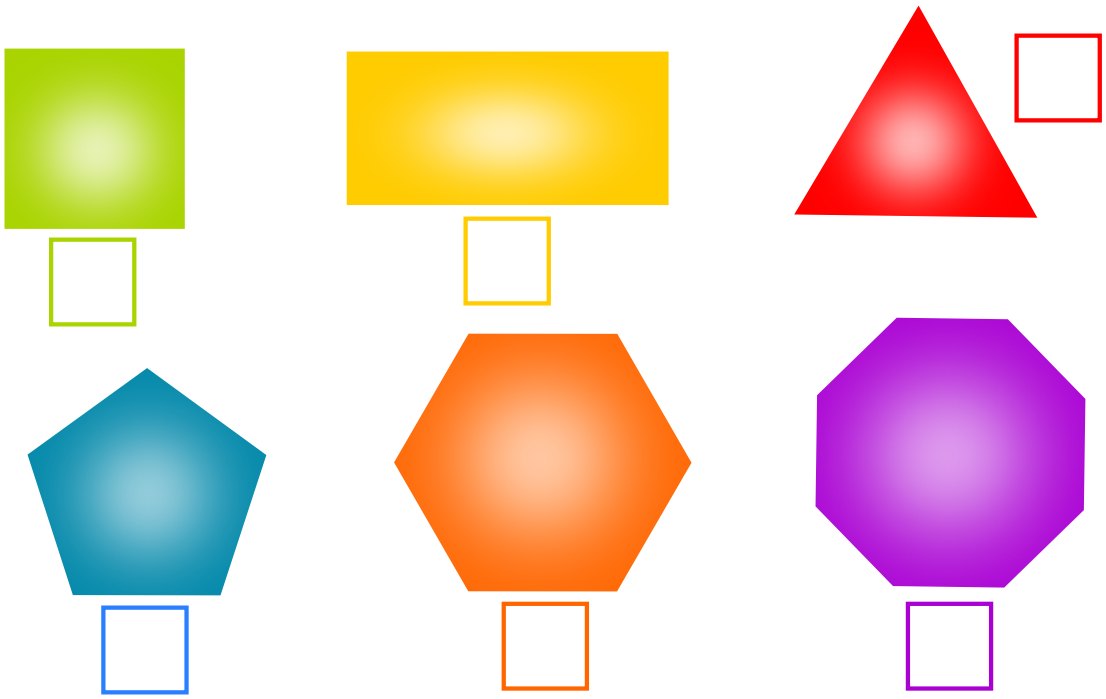

Spočítaj, koľko majú jednotlivé geometrické útvary strán.